Урок математики во 2 классе
Урок- сказка по теме
«Закрепление пройденного»

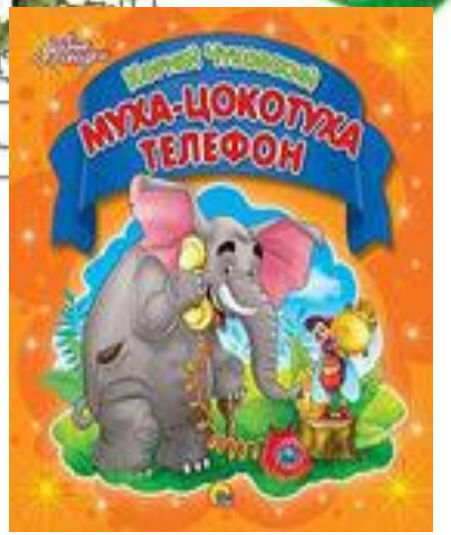
Корней Чуковский
МУХА-ЦОКОТУХА
ТЕЛЕФОН

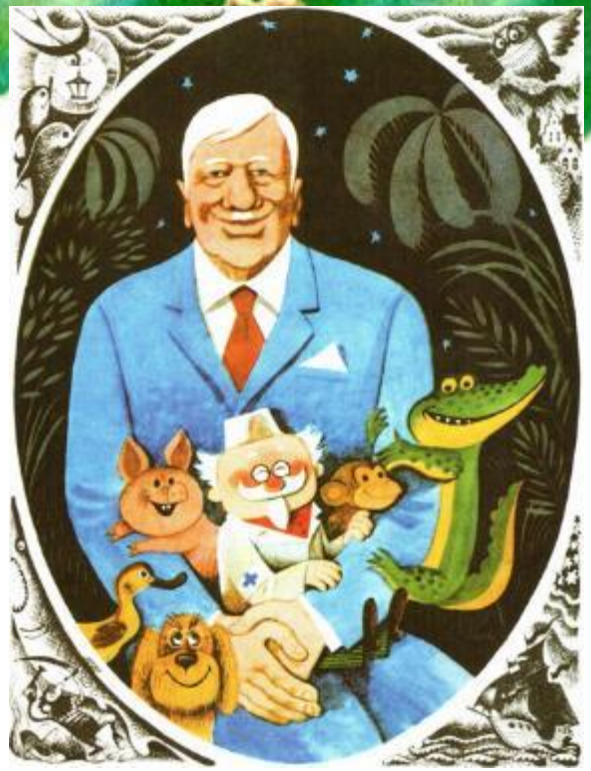

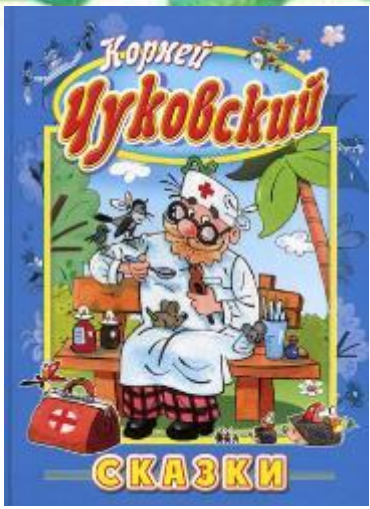
Корней
Чуковский
СКАЗКИ

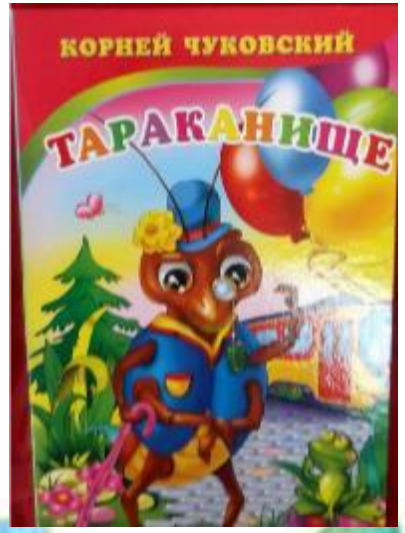
КОРНЕЙ ЧУКОВСКИЙ
ТАРАКАНИЩЕ

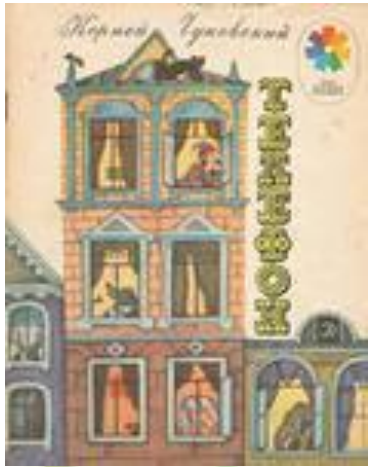
Корней Чуковский
ТЕЛЕФОН

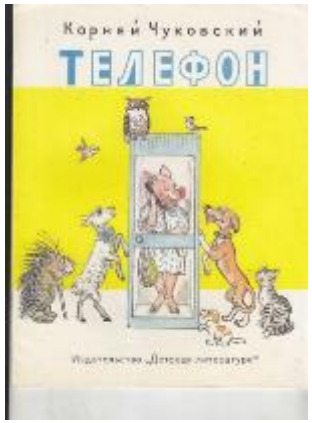
Корней Чуковский
ТЕЛЕФОН

64-(20+30)=

10+(53-40)=

20+(14-13)=

0+(87-86)=

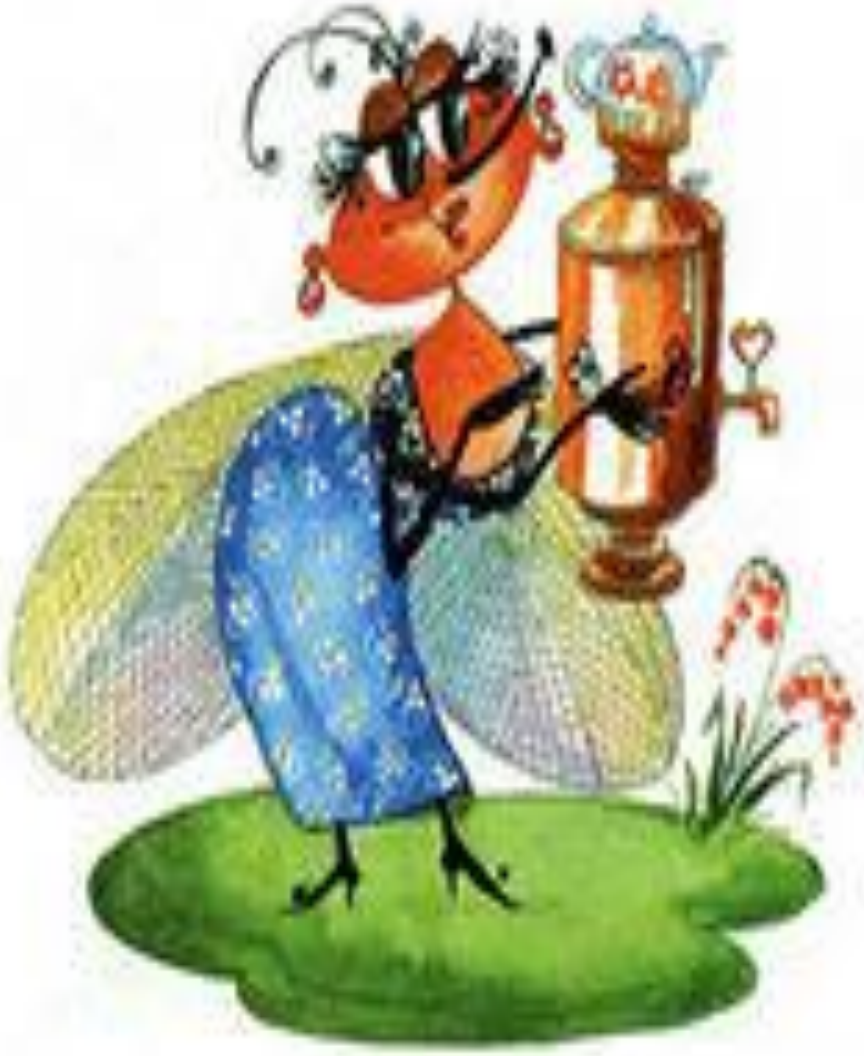

Муха-Цокотуха

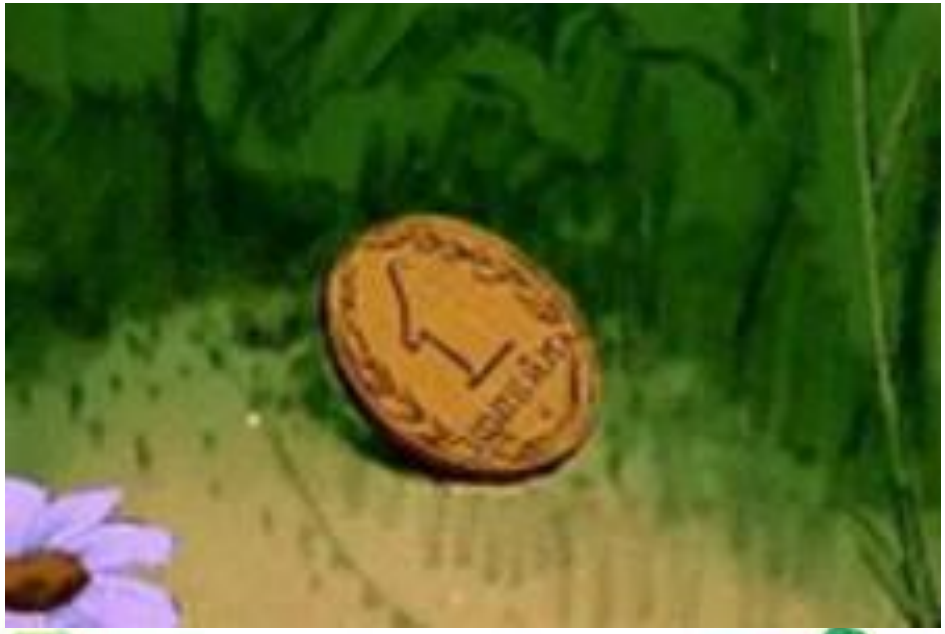

42-20+8-10+7-26=

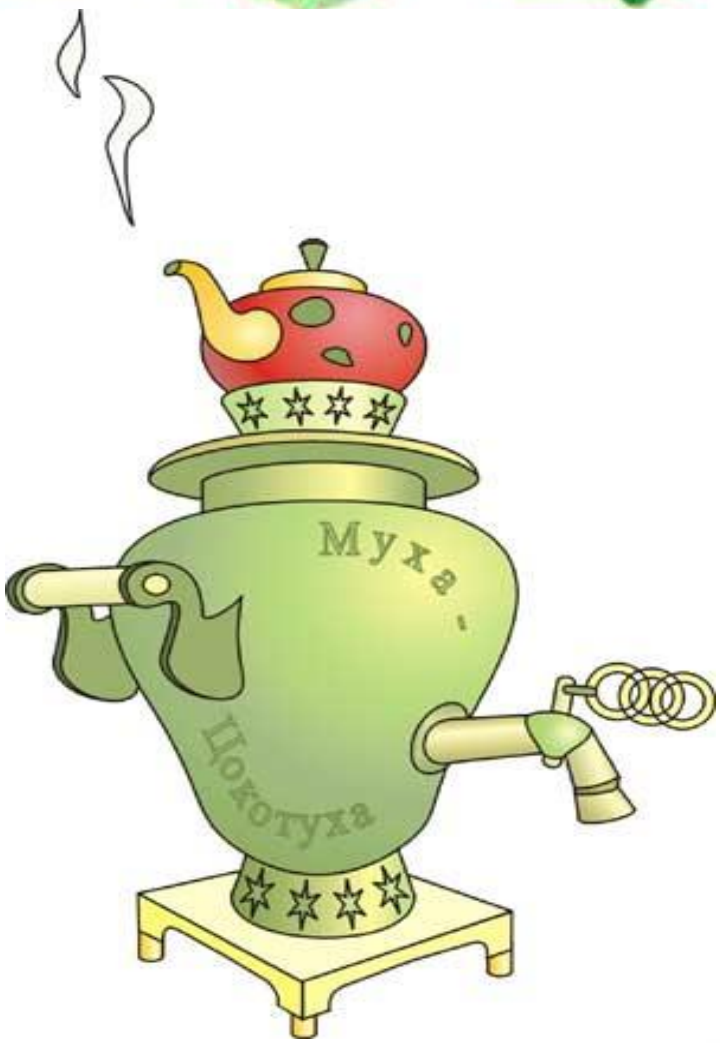
Муха-
Цокотуха

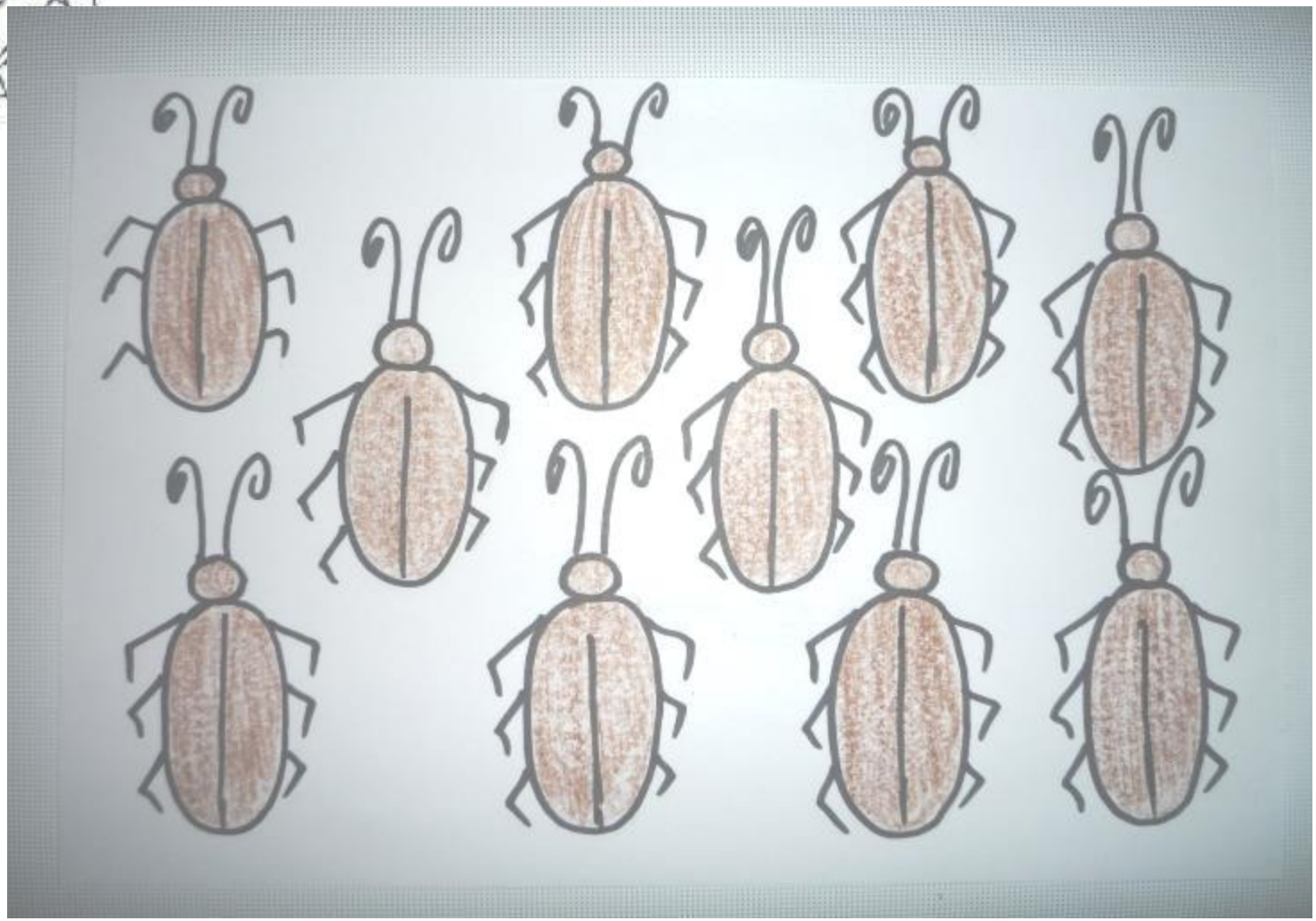

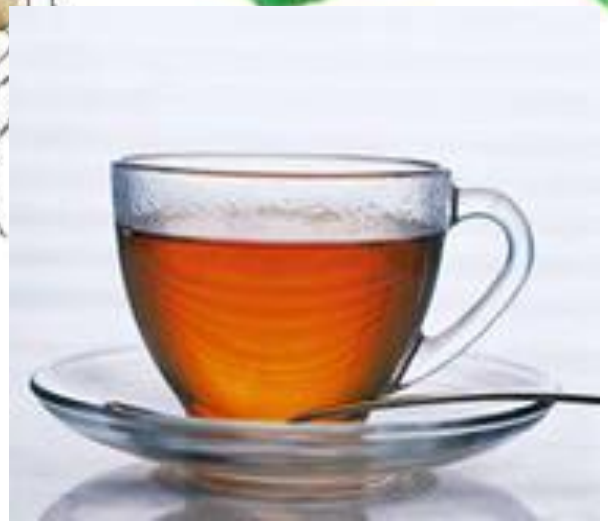

99

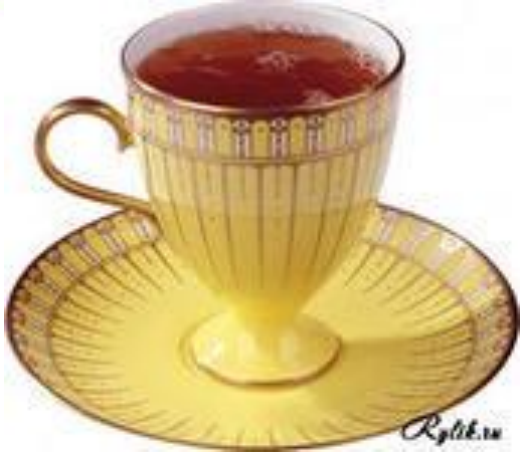

85

52

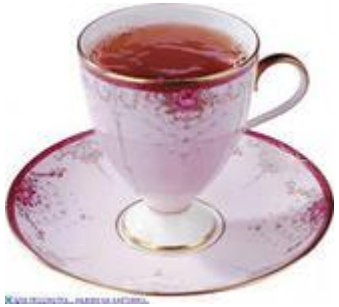

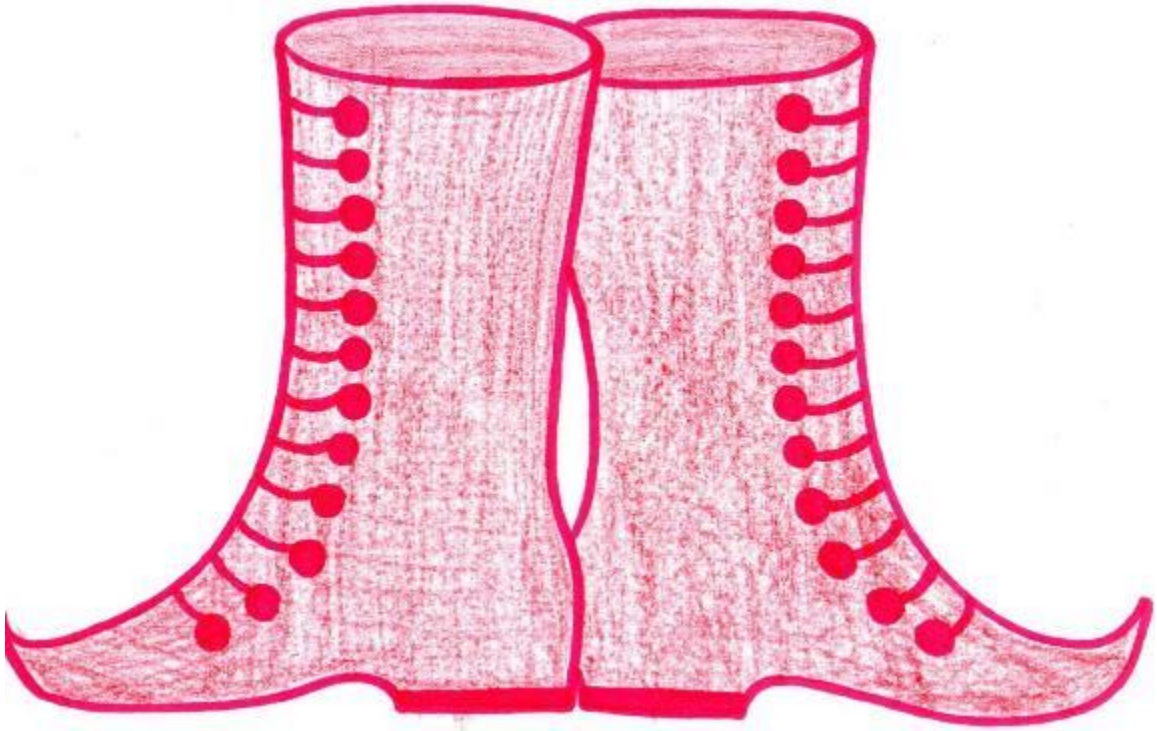

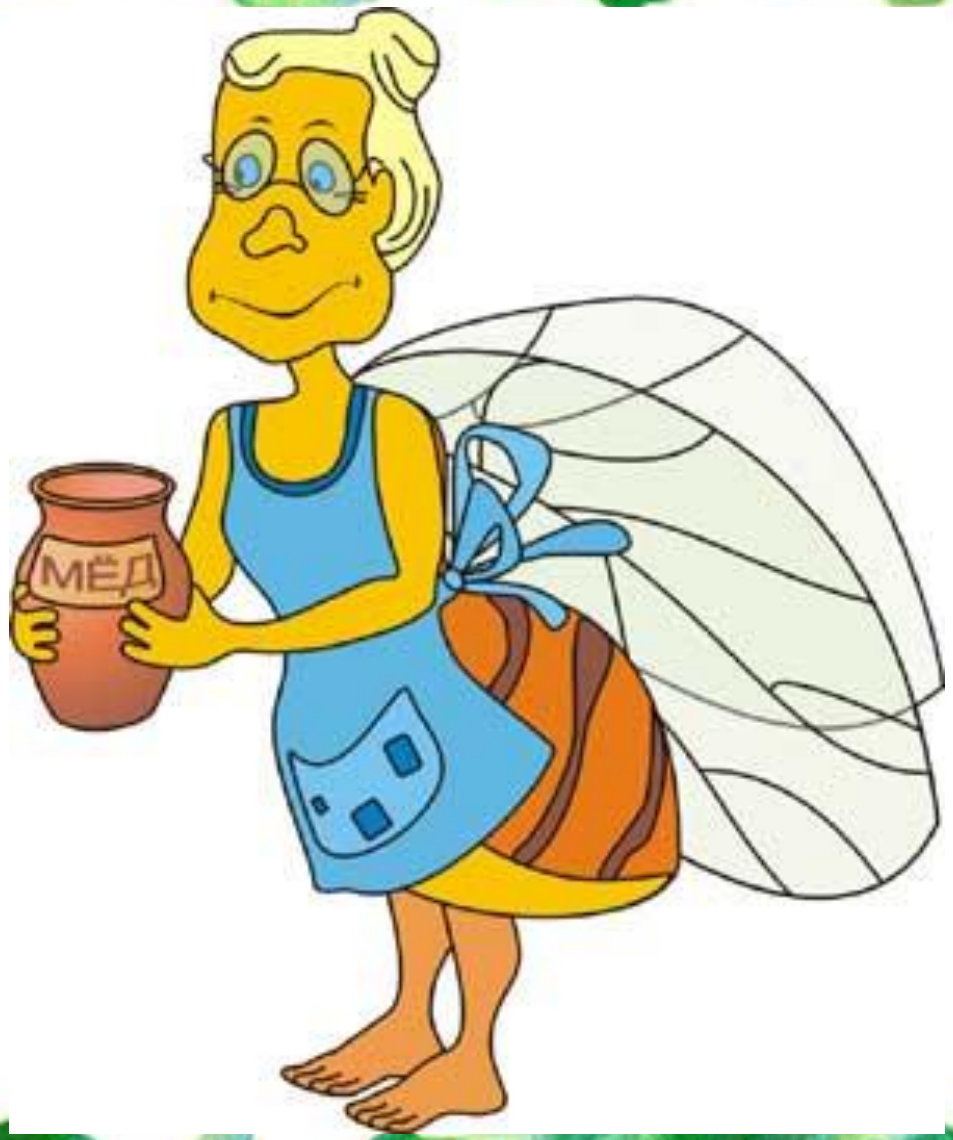

Вот какие сапожки красивые.
На каждом сапоге по 12 застёжек.
А сколько будет на паре?

МЁД

35 кг

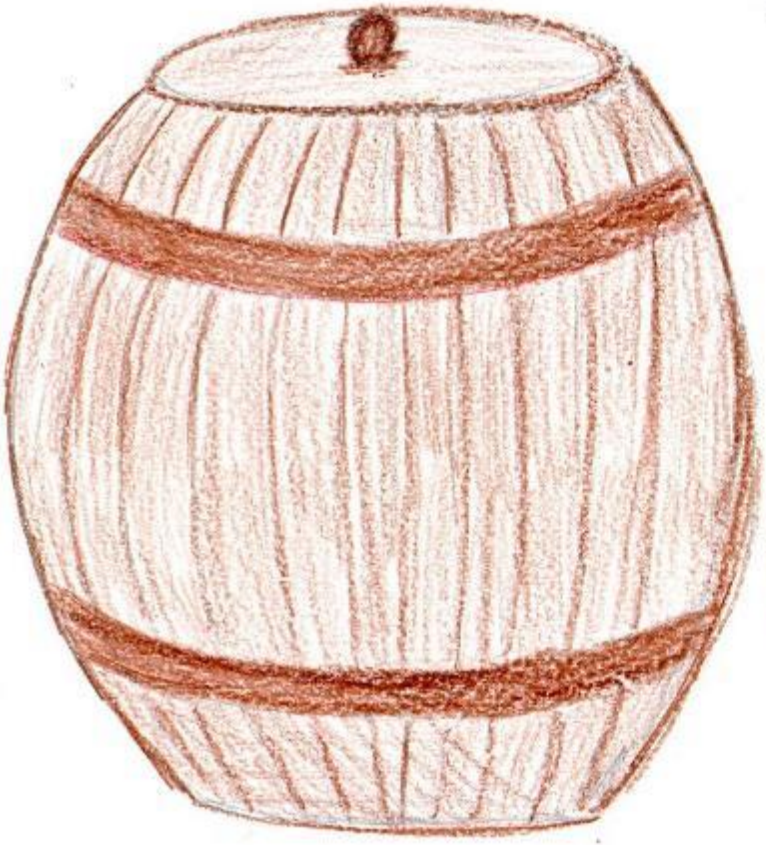

?на 12 кг <

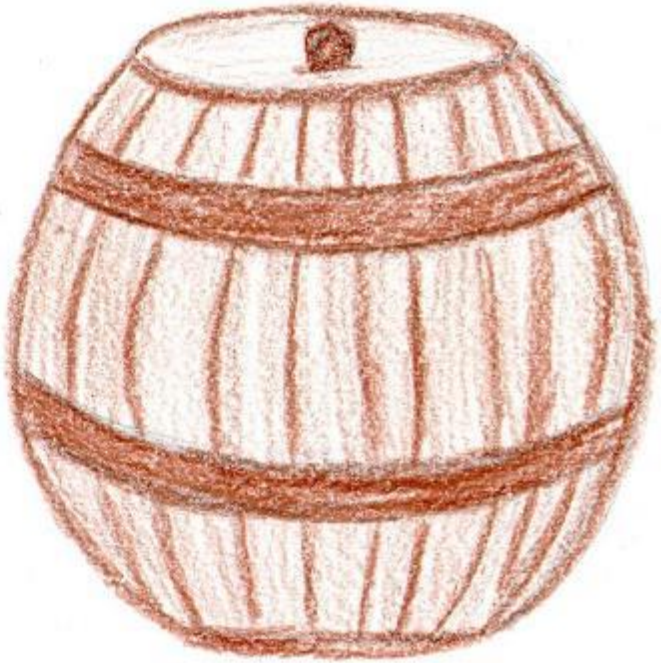

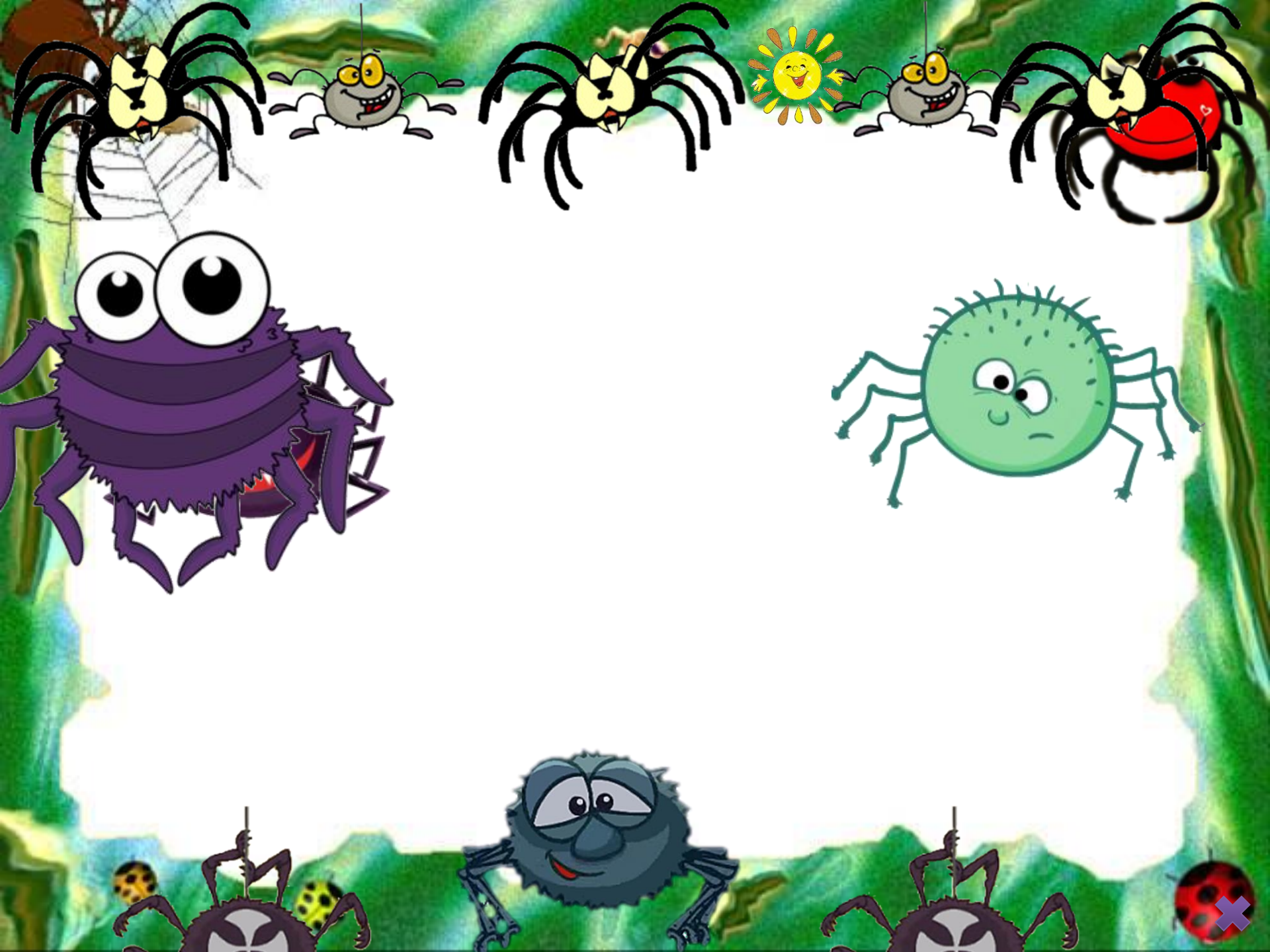

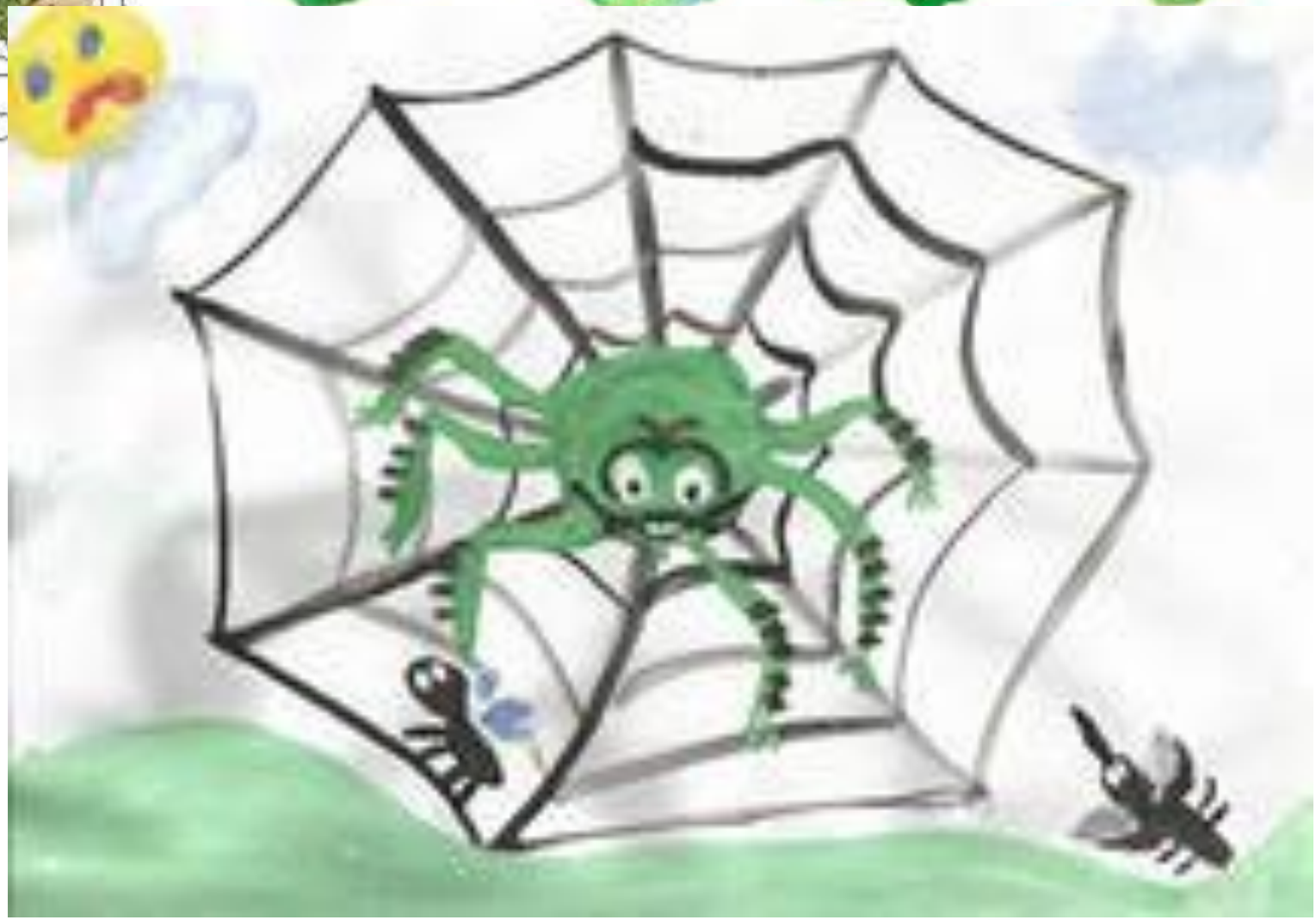

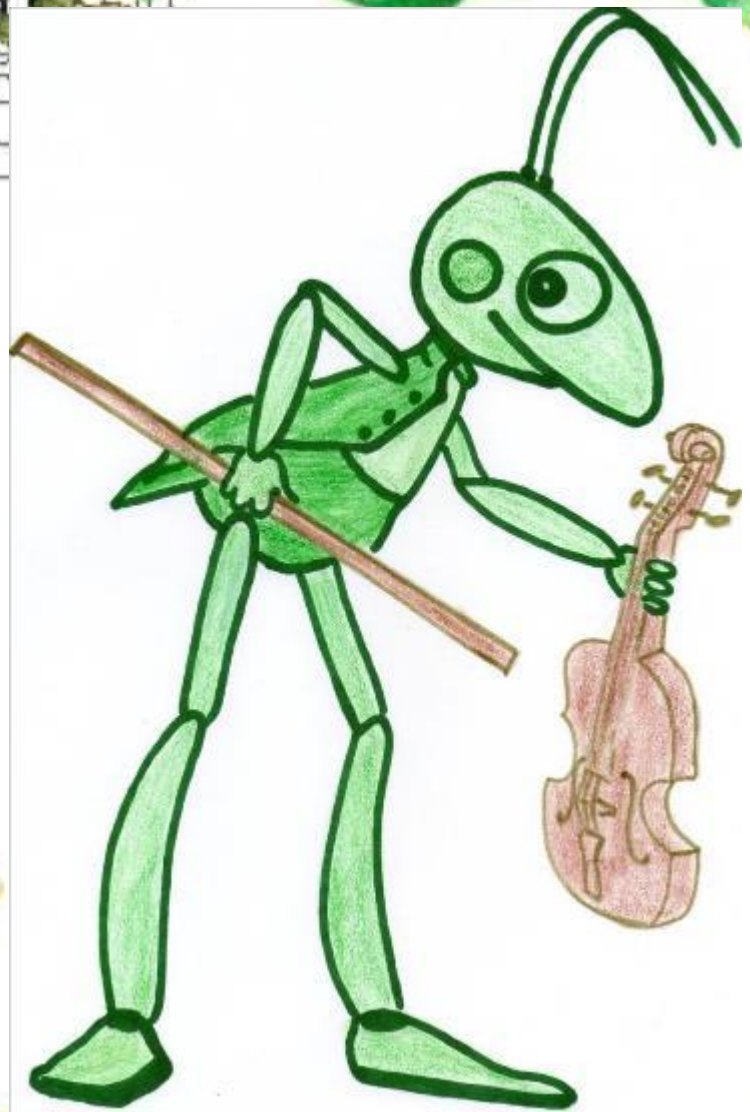

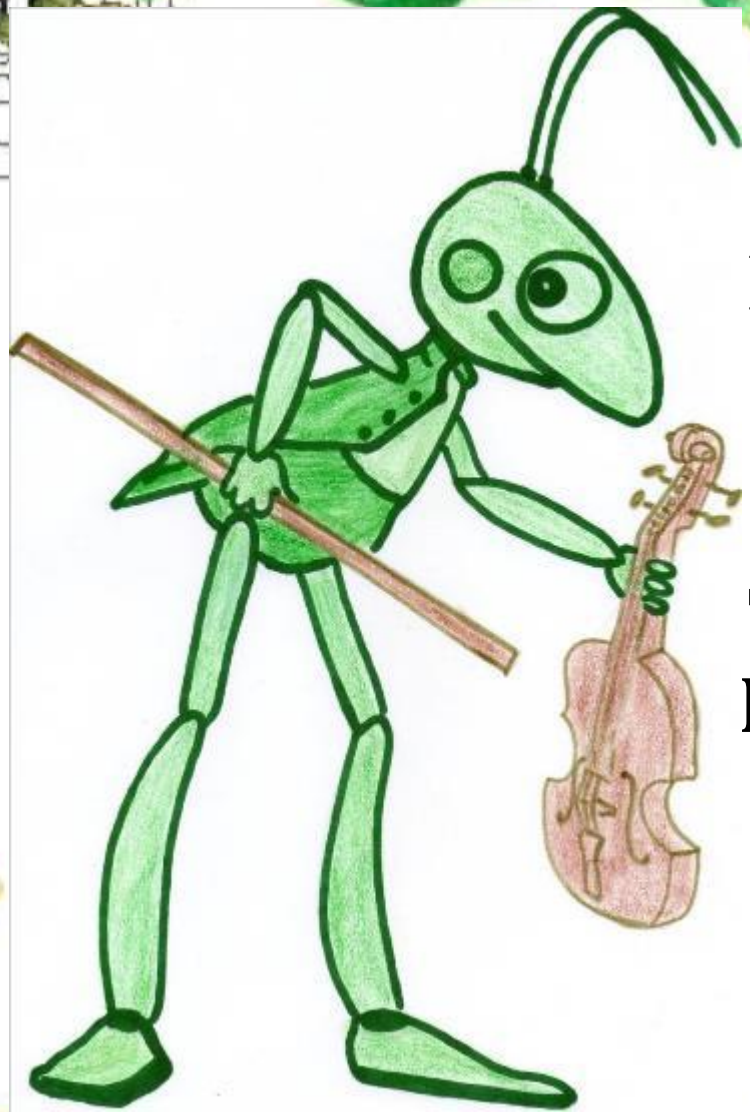

1м=

9 дм=

8 дм 9 см=

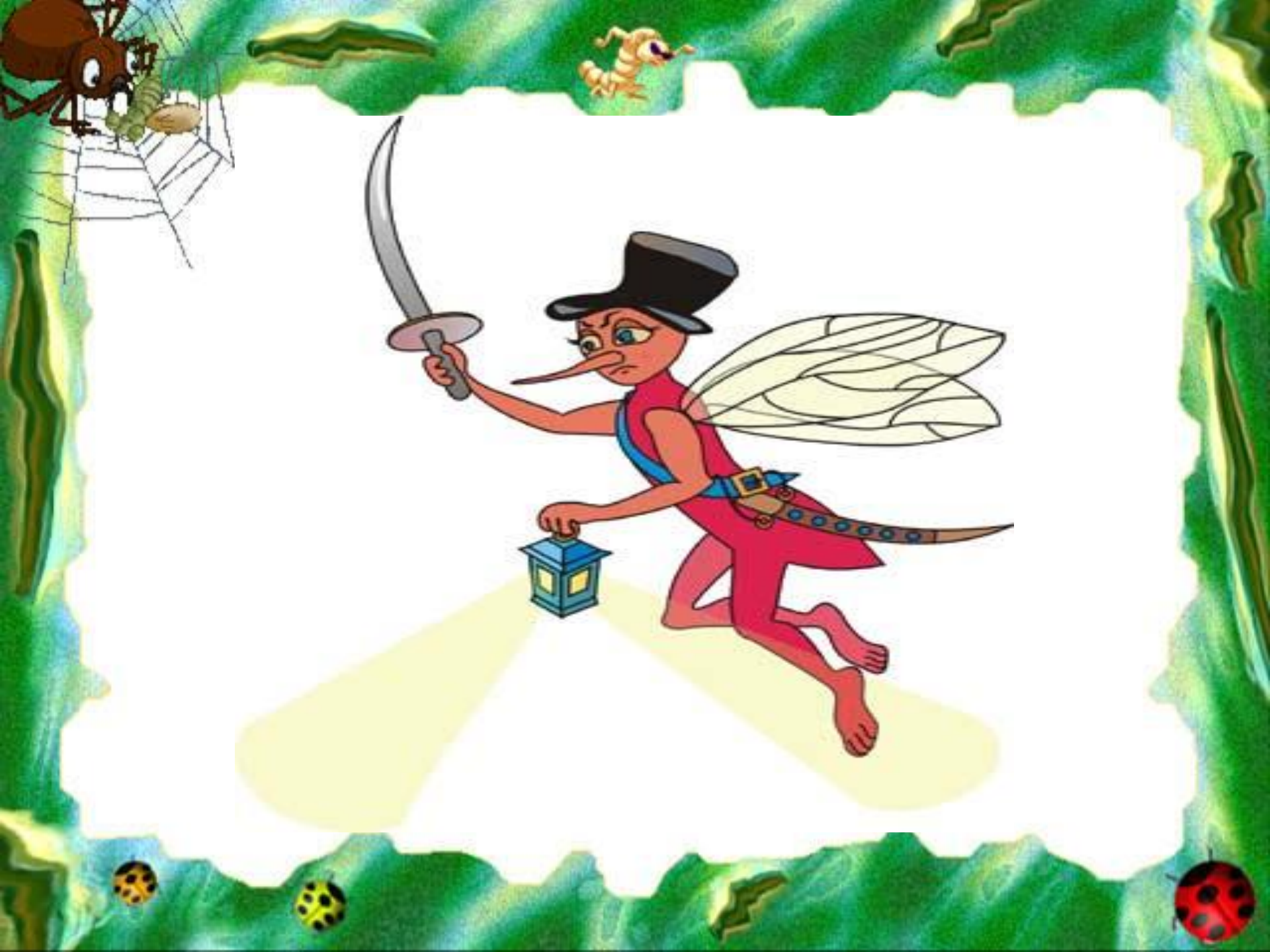

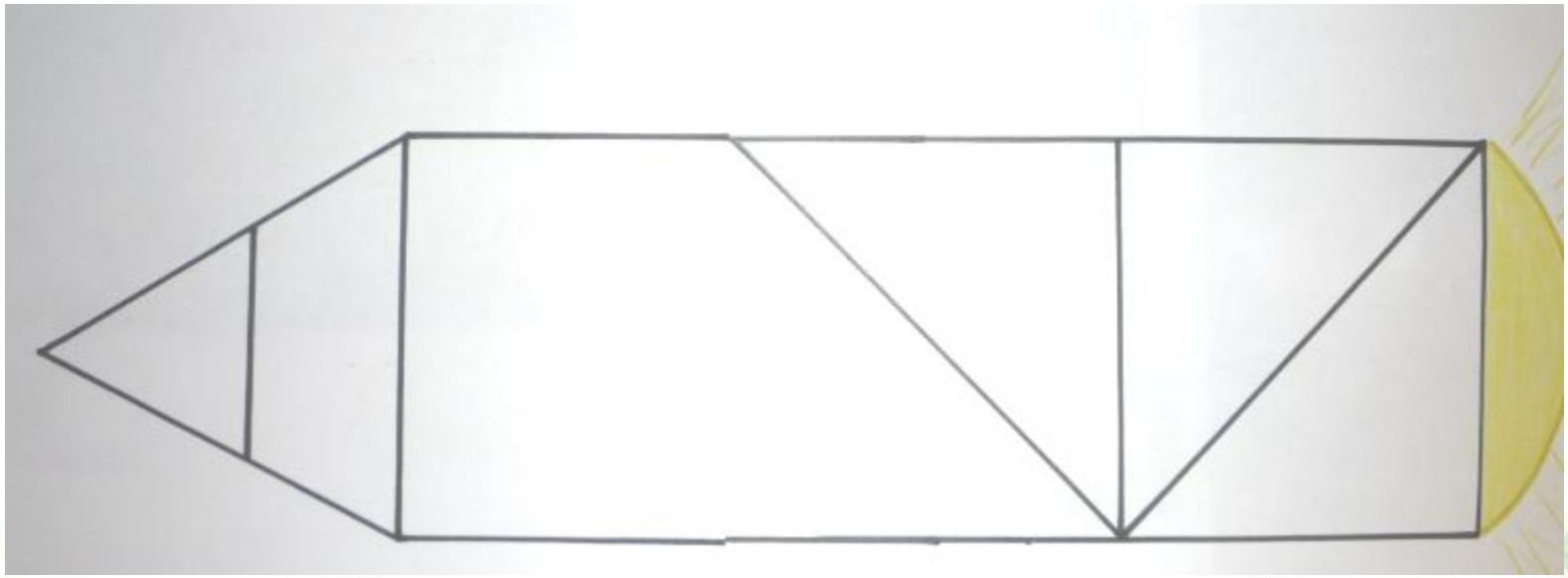

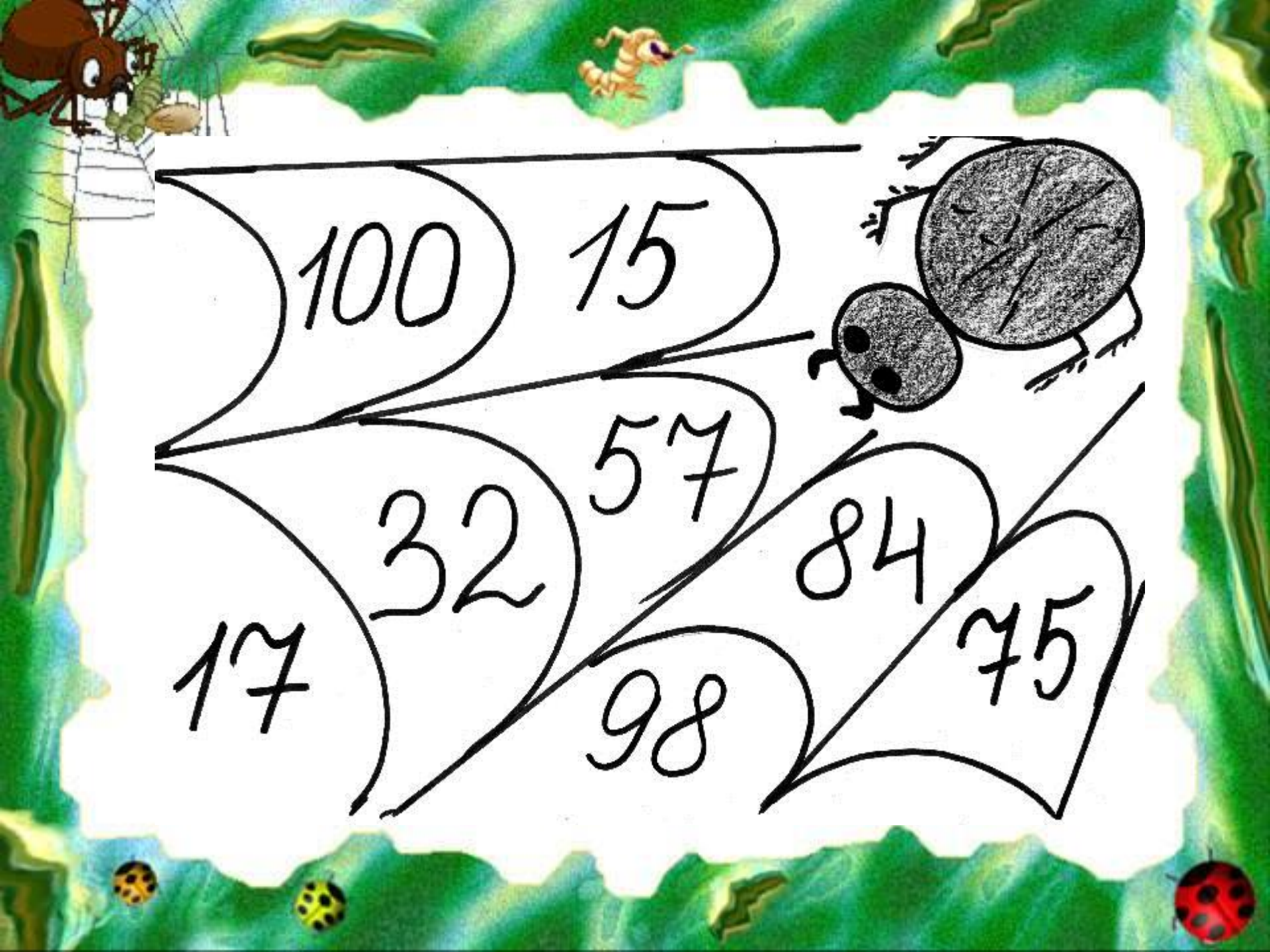

Один прыжок кузнечика через мост – 28 см, а другой – на 8 см короче. Найдите длину моста.

100
15
57
32
84
17
98
75

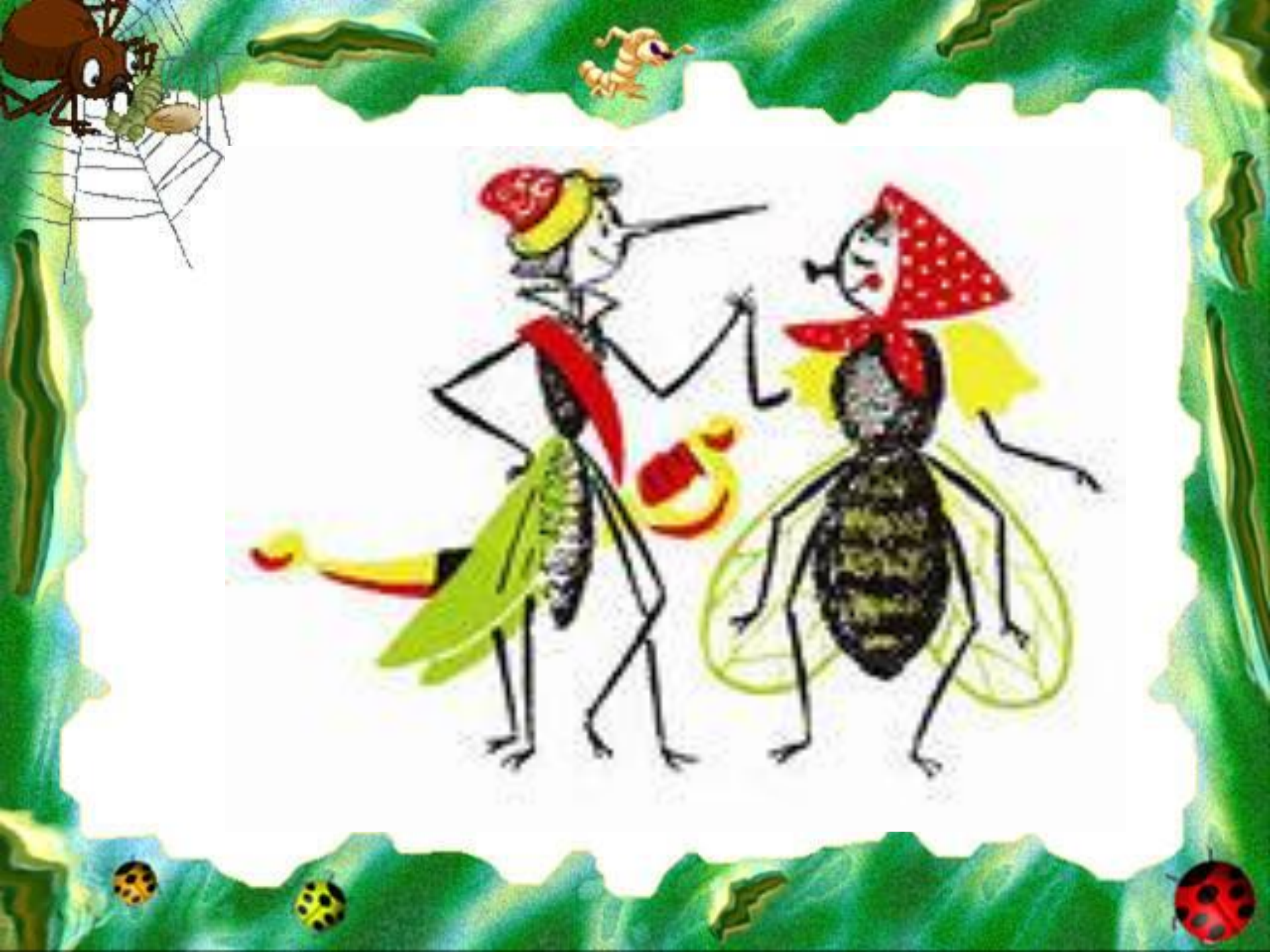

Спасибо за работу!